NOMBRE:

GUÍA N°8 DE EDUCACIÓN MATEMÁTICA

Números hasta 50

1.- Cuenta del 1 al 50 de forma ascendente y descendente.

| | | | | |
|---|---|---|---|---|
| 1 | 2 | 3 | 4 | 5 |
| 6 | 7 | 8 | 9 | 10 |
| 11 | 12 | 13 | 14 | 15 |
| 16 | 17 | 18 | 19 | 20 |
| 21 | 22 | 23 | 24 | 25 |
| 26 | 27 | 28 | 29 | 30 |
| 31 | 32 | 33 | 34 | 35 |
| 36 | 37 | 38 | 39 | 40 |
| 41 | 42 | 43 | 44 | 45 |
| 46 | 47 | 48 | 49 | 50 |

2.-

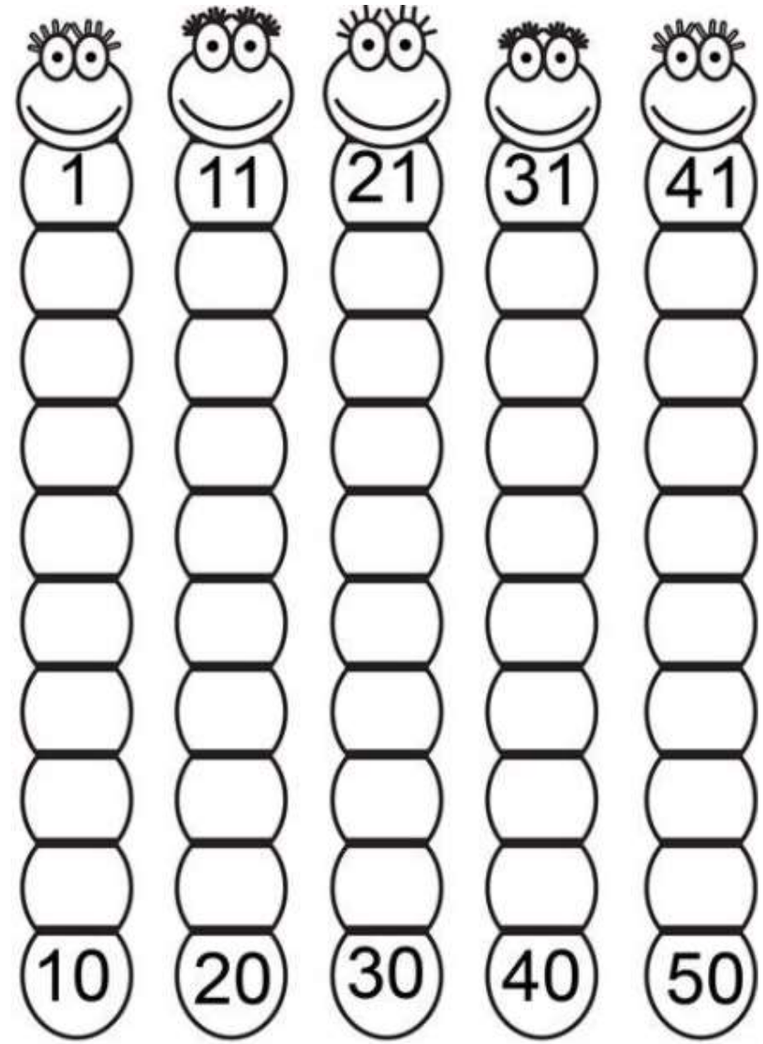

Completa las secuencias. Puedes utilizar la tabla anterior.

3.-

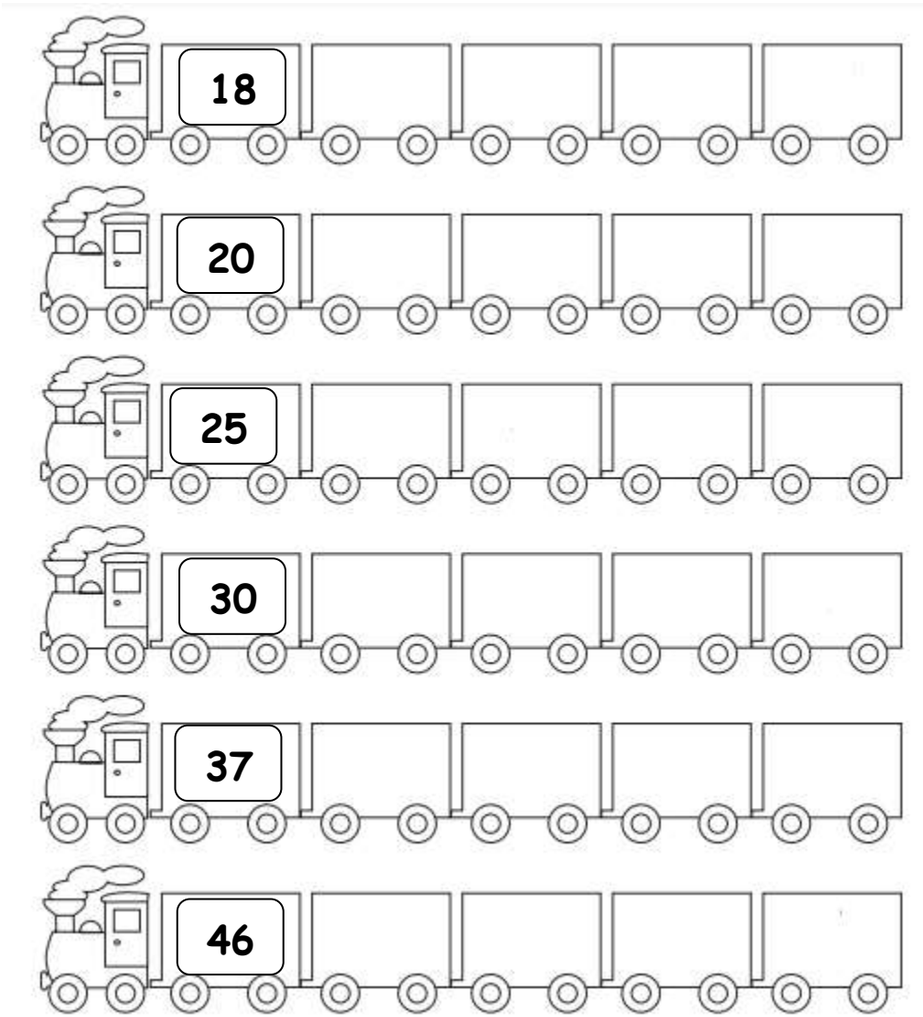

Completa las secuencias ascendentes.

4.-

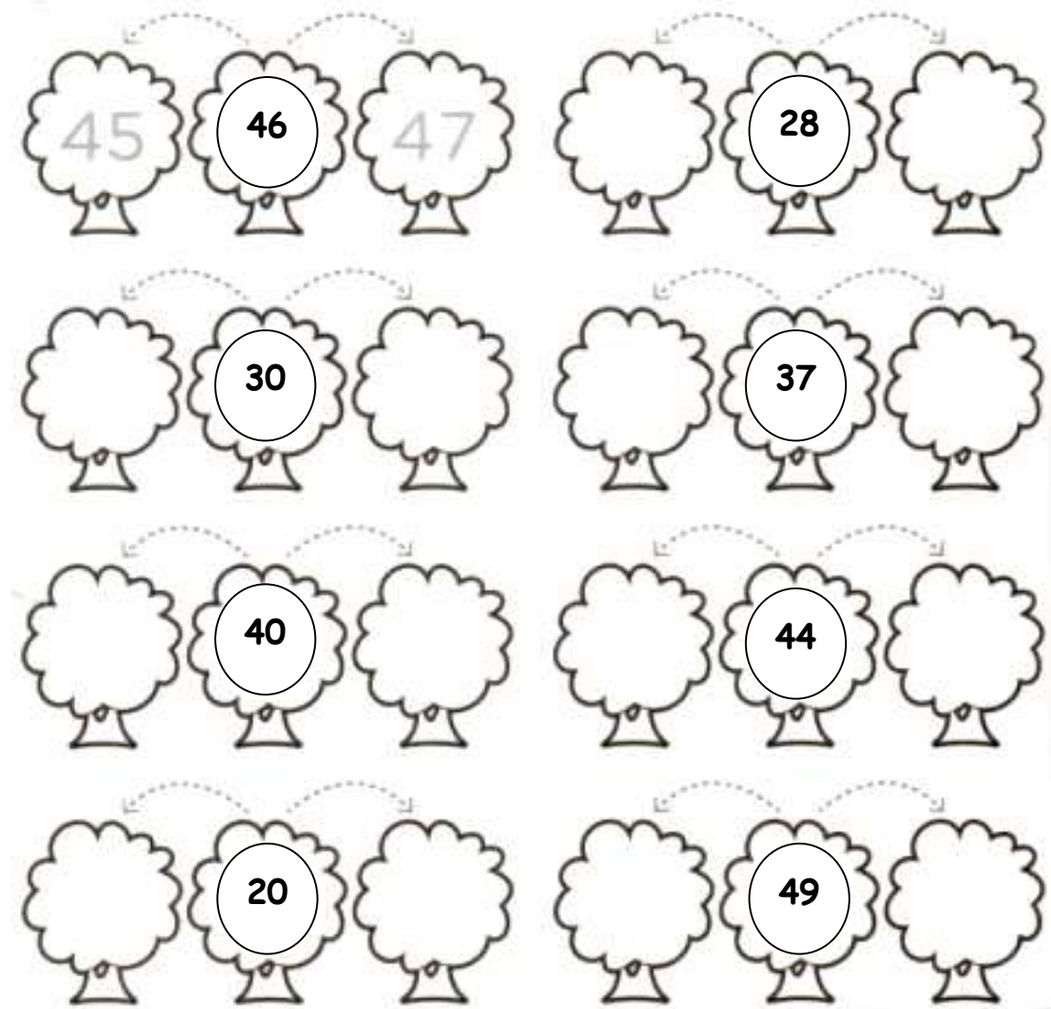

Escribe el antecesor y sucesor de cada número.

5.- Compara los números usando >, < o =.

| | |
|---|---|
| 39 ◯ 48 | 25 ◯ 15 |
| 25 ◯ 50 | 15 ◯ 45 |
| 45 ◯ 12 | 40 ◯ 39 |
| 27 ◯ 49 | 12 ◯ 18 |
| 28 ◯ 28 | 38 ◯ 21 |

6.-

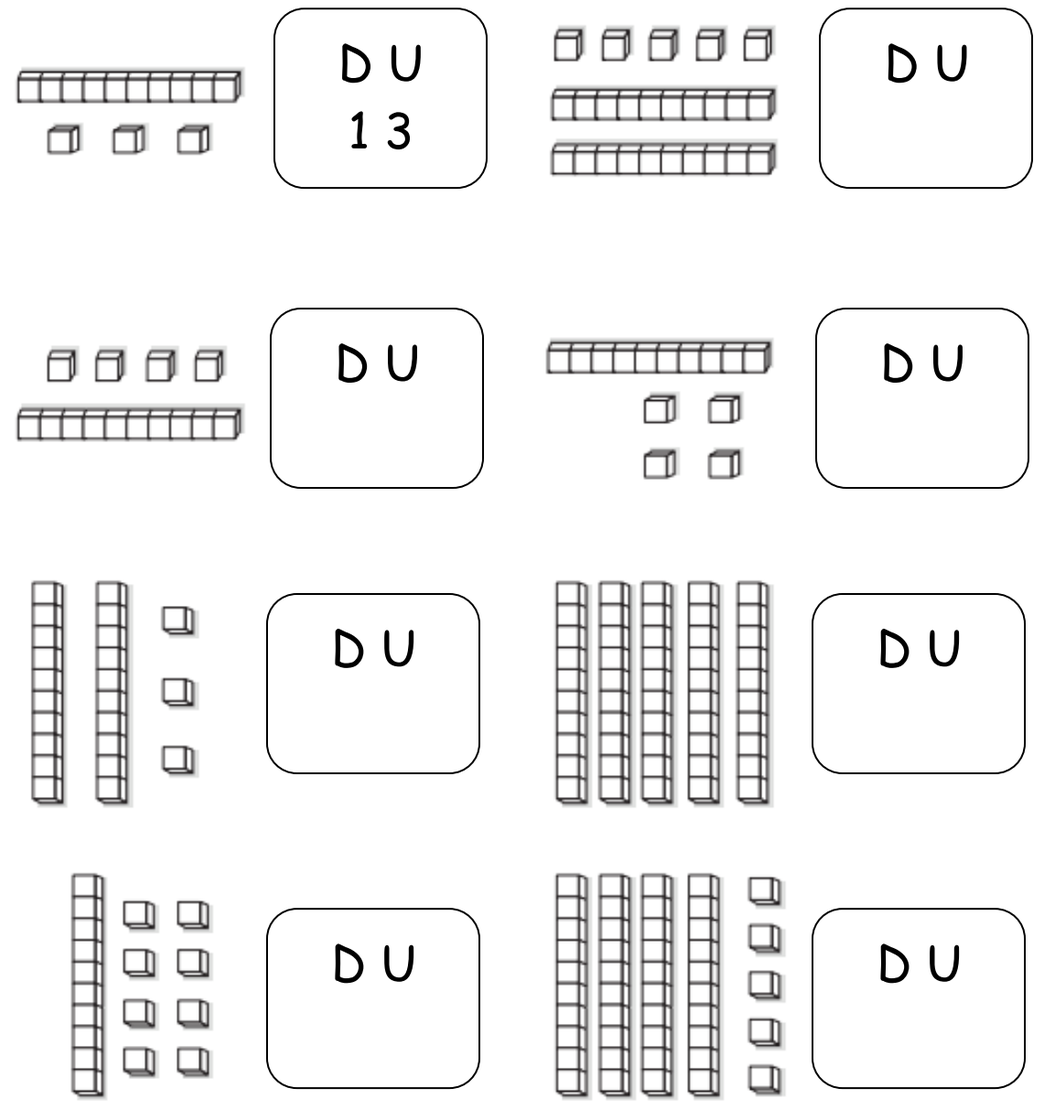

Escribe el número que representan las barras y los cubos. Sigue el ejemplo.