NOMBRE:

GUÍA N°4 DE EDUCACIÓN MATEMÁTICA

Números

1.-

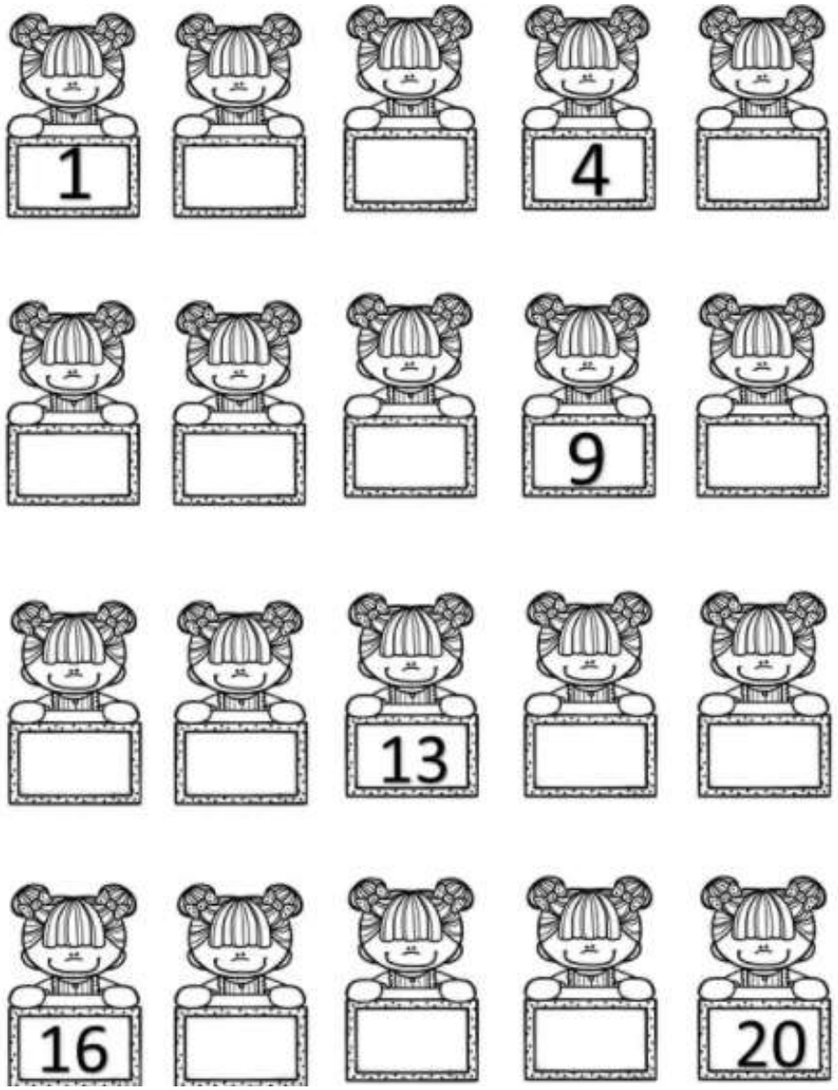

Completa con los números que faltan.

2.- Compara los números usando >, < o =.

12 ☐ 12	13 ☐ 12
20 ☐ 16	17 ☐ 19
18 ☐ 18	15 ☐ 12
13 ☐ 11	14 ☐ 16
11 ☐ 12	11 ☐ 14
15 ☐ 16	20 ☐ 17

3.-

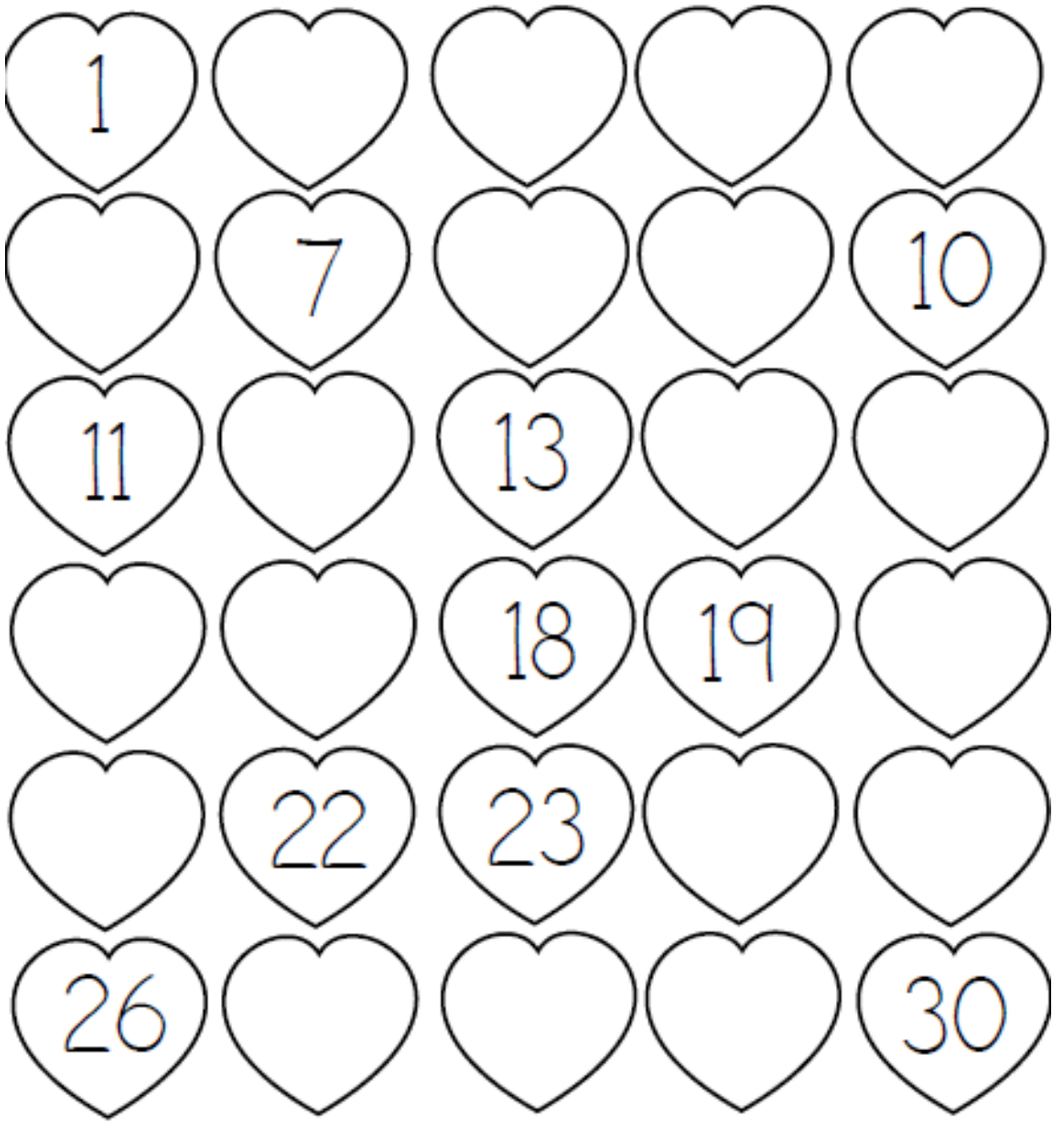

Escribe los números hasta el 30.

4.-

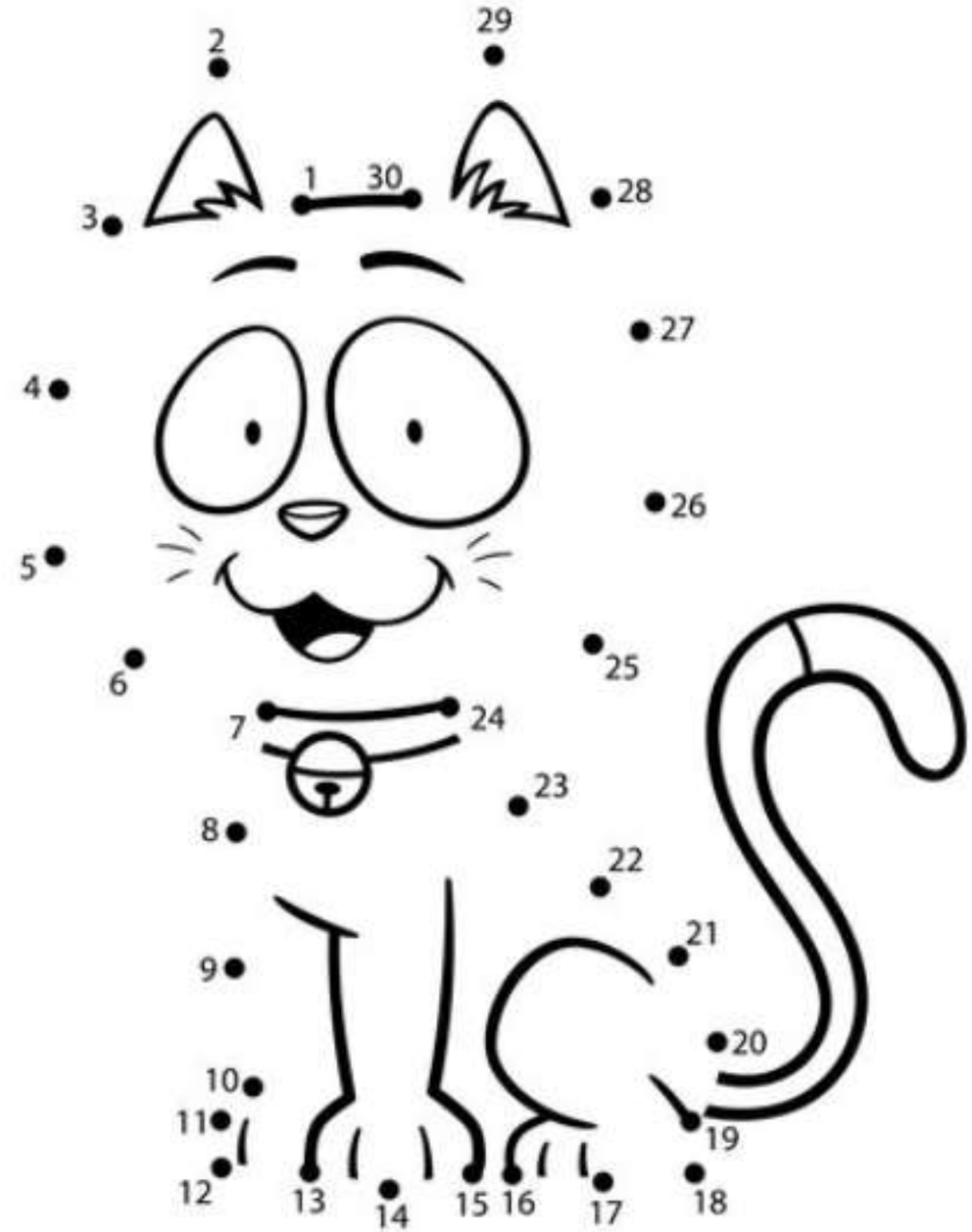

Une los puntos siguiendo la secuencia.